20 kleine Hasen

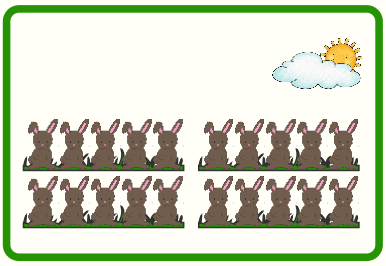

www.mathemonsterchen.de

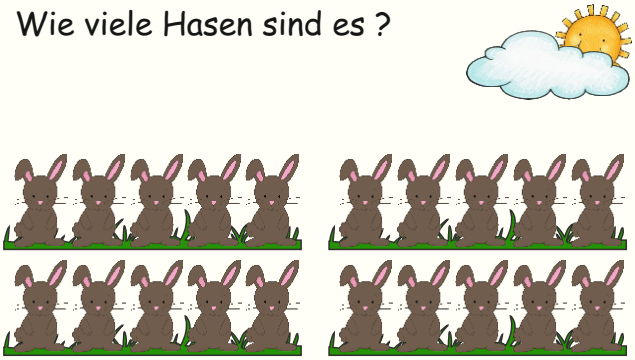

Wie viele Hasen sind es ?

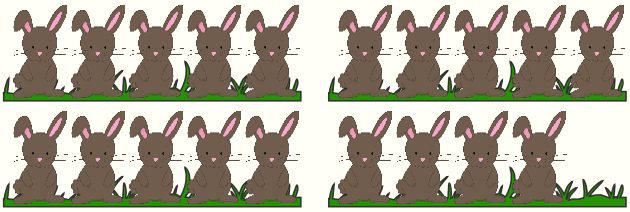

Wie viele Hasen sind es ?

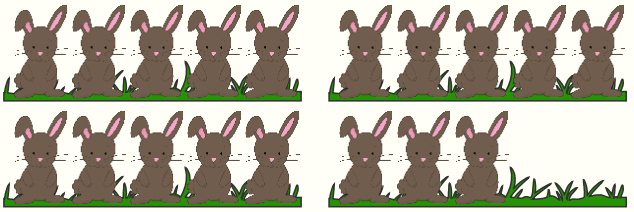

Wie viele Hasen sind es ?

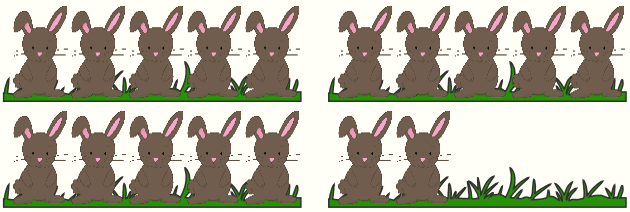

Wie viele Hasen sind es ?

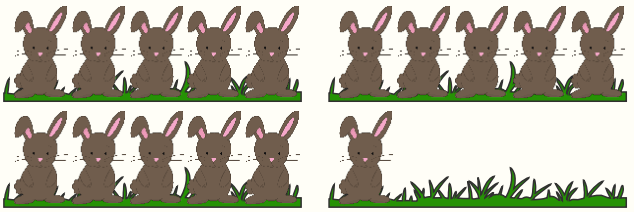

Wie viele Hasen sind es ?

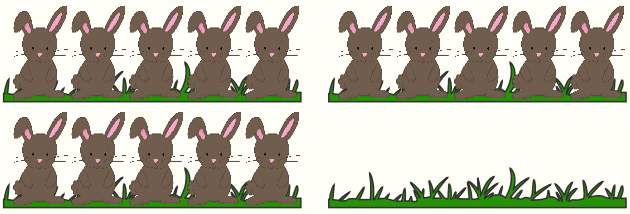

Wie viele Hasen sind es ?

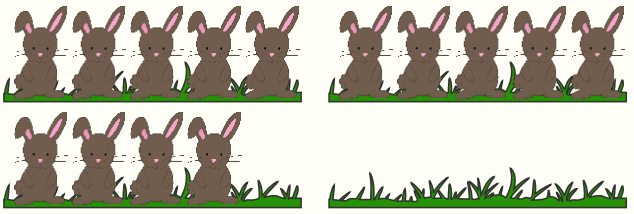

Wie viele Hasen sind es ?

20

0

18

19

16

17

14

15

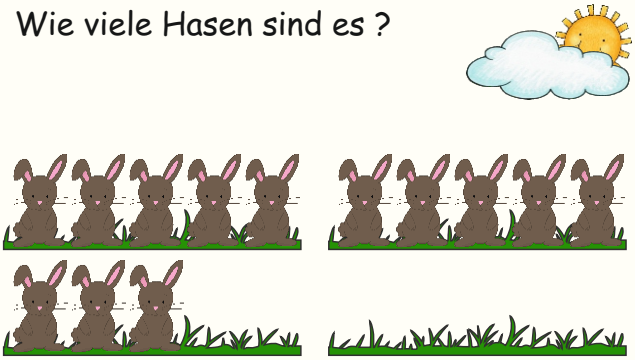

Wie viele Hasen sind es ?

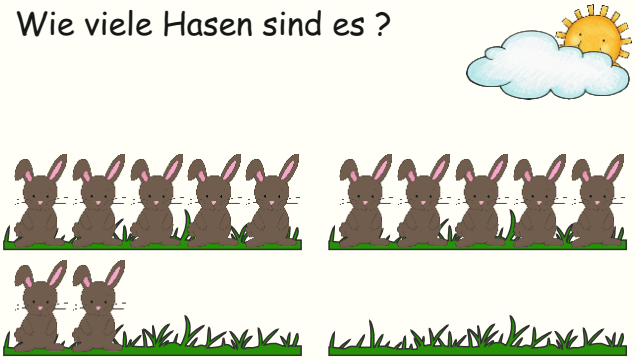

Wie viele Hasen sind es ?

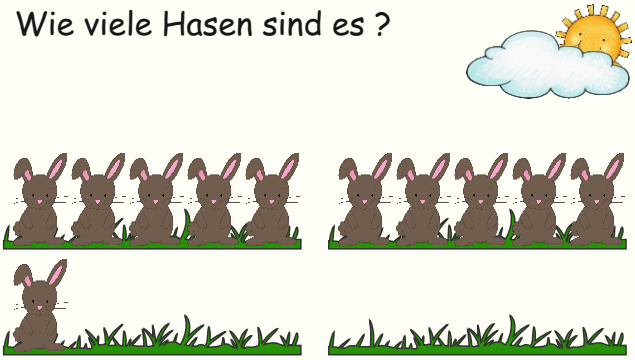

Wie viele Hasen sind es ?

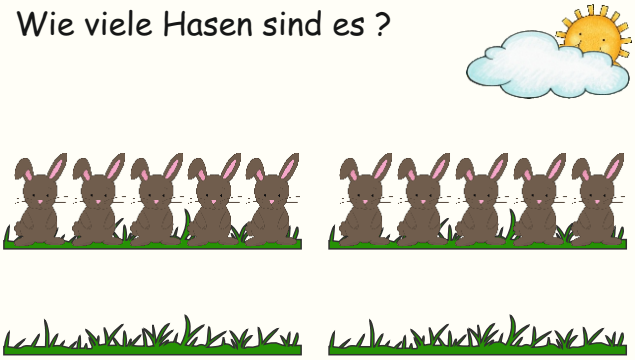

Wie viele Hasen sind es ?

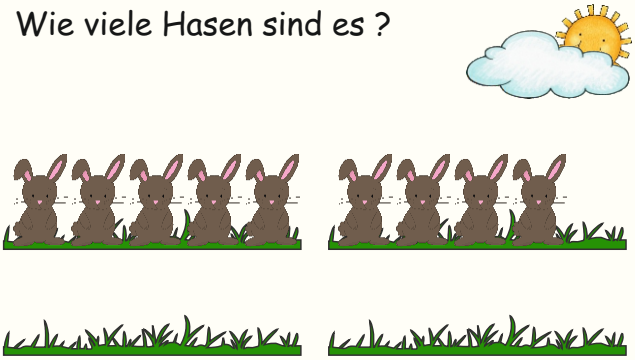

Wie viele Hasen sind es ?

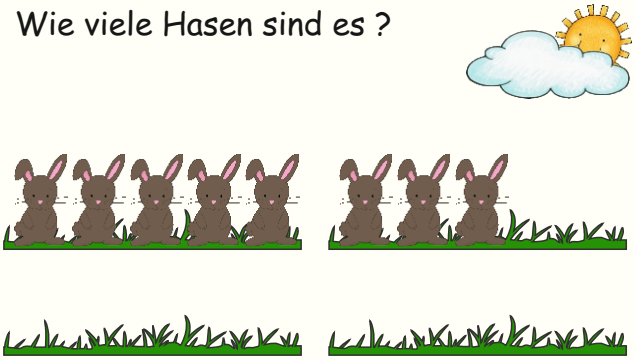

Wie viele Hasen sind es ?

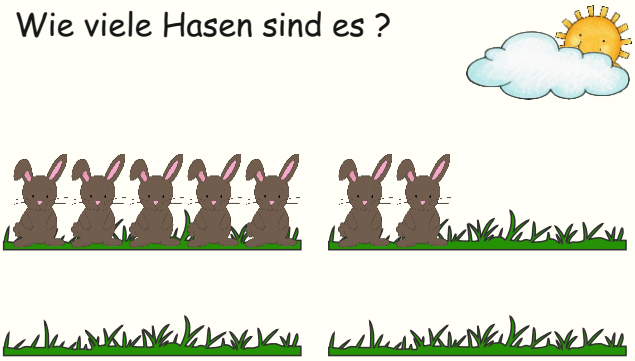

Wie viele Hasen sind es ?

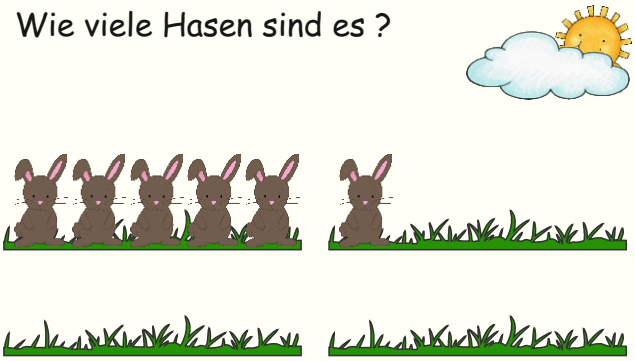

Wie viele Hasen sind es ?

12

13

10

11

8

9

6

7

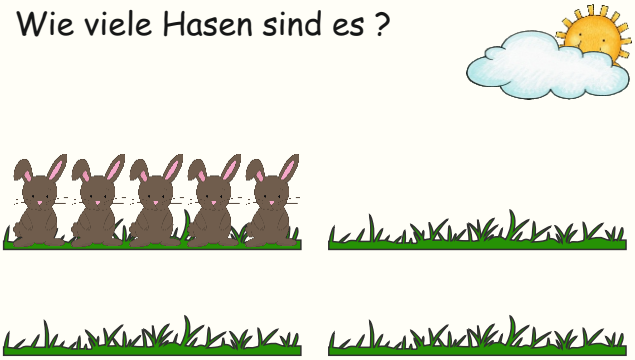

Wie viele Hasen sind es ?

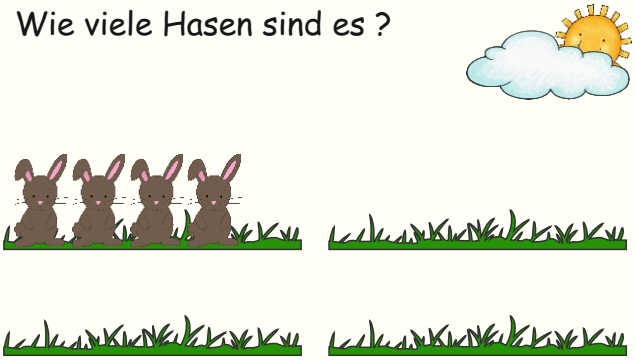

Wie viele Hasen sind es ?

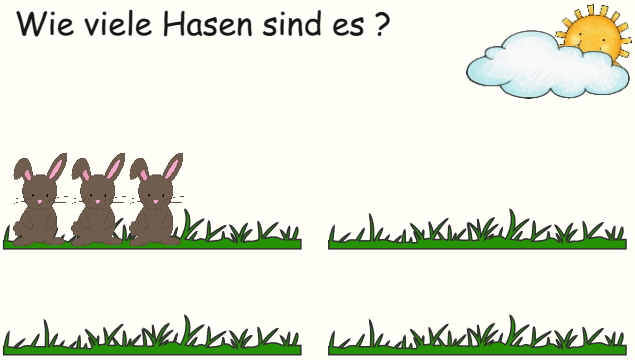

Wie viele Hasen sind es ?

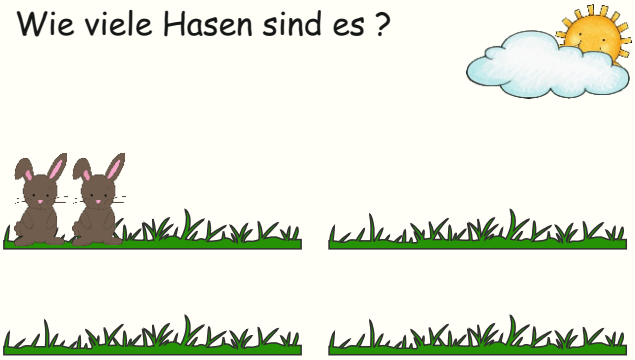

Wie viele Hasen sind es ?

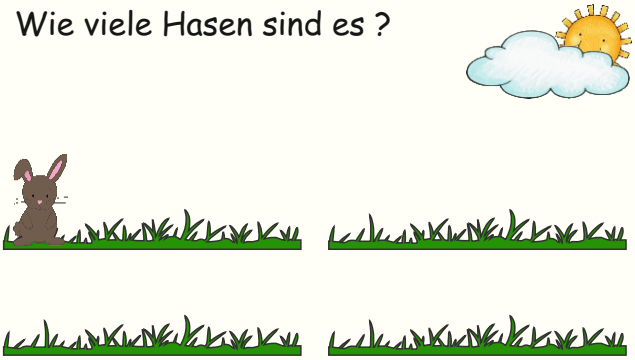

Wie viele Hasen sind es ?

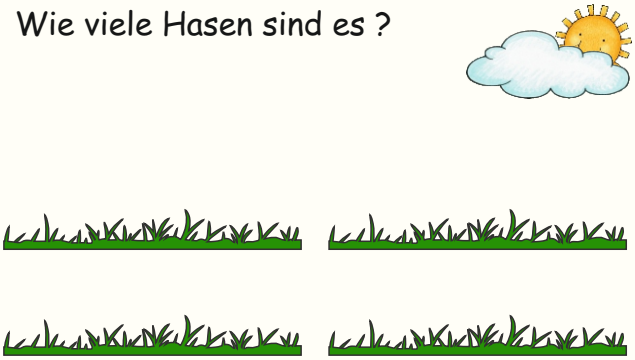

Bilder: Kate Hadfields Design u. Prettygrafik

Wie viele Hasen sind es ?

4 5

2 3

0 1

20 kleine Enten

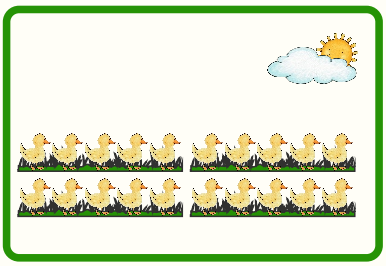

www.mathemonsterchen.de

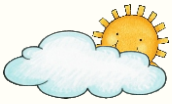

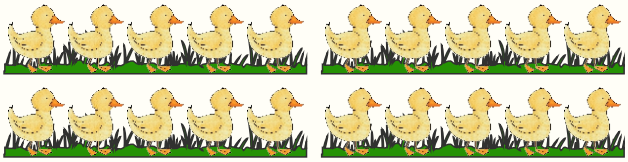

Wie viele Enten sind es ?

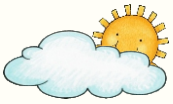

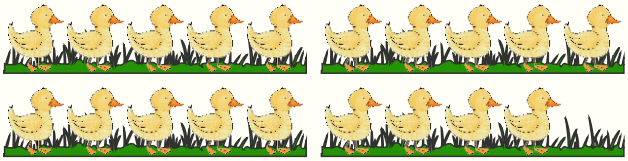

Wie viele Enten sind es ?

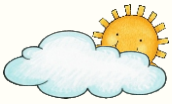

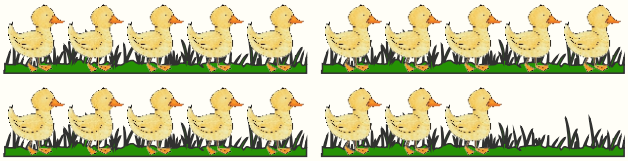

Wie viele Enten sind es ?

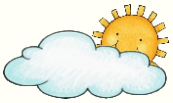

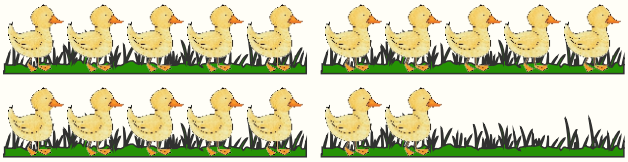

Wie viele Enten sind es ?

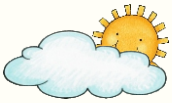

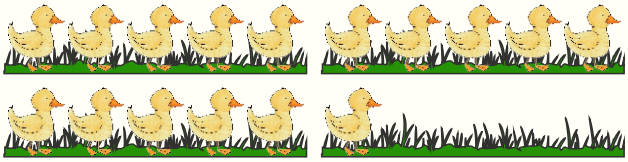

Wie viele Enten sind es ?

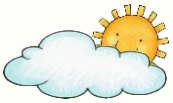

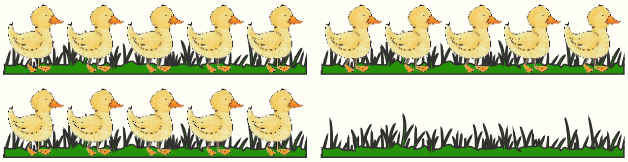

Wie viele Enten sind es ?

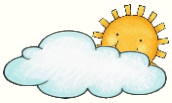

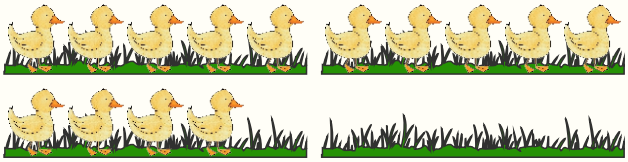

Wie viele Enten sind es ?

20

0

18

19

16

17

14

15

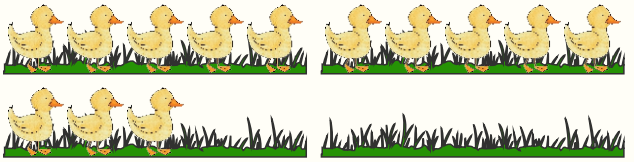

Wie viele Enten sind es ?

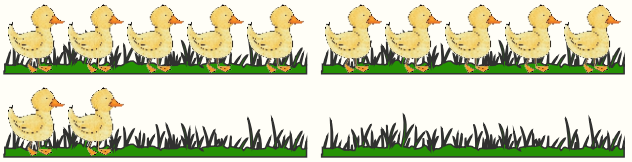

Wie viele Enten sind es ?

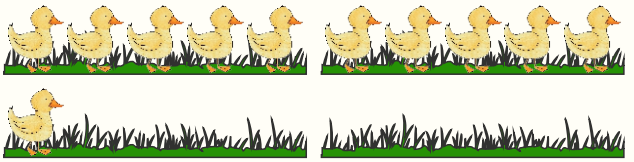

Wie viele Enten sind es ?

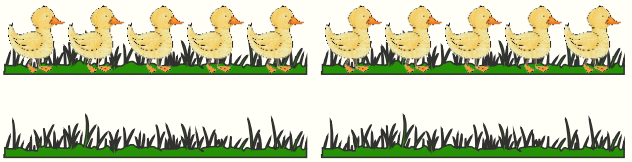

Wie viele Enten sind es ?

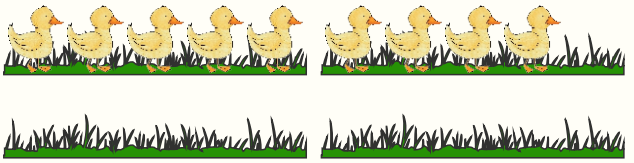

Wie viele Enten sind es ?

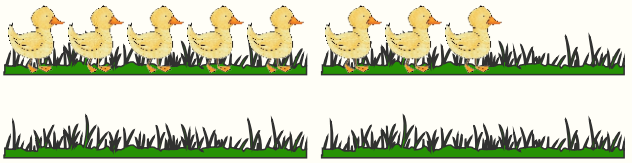

Wie viele Enten sind es ?

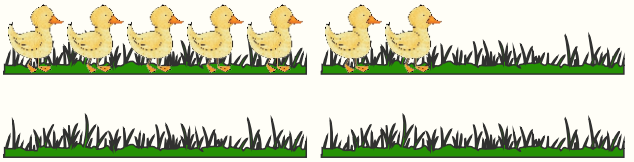

Wie viele Enten sind es ?

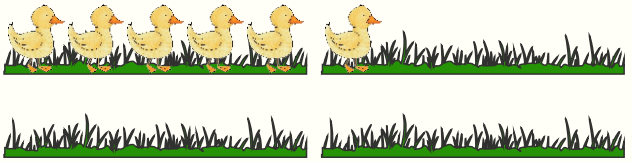

Wie viele Enten sind es ?

12

13

10

11

8

9

6

7

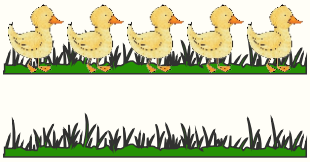

Wie viele Enten sind es ?

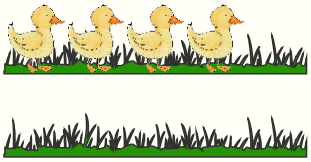

Wie viele Enten sind es ?

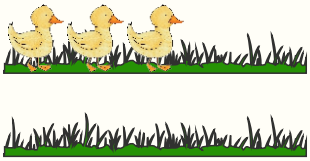

Wie viele Enten sind es ?

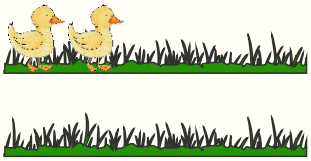

Wie viele Enten sind es ?

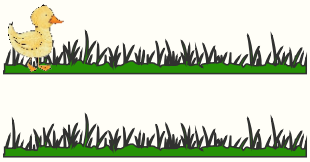

Wie viele Enten sind es ?

Wie viele Enten sind es ?

Bilder: Kate Hadfields Design

4 5

2 3

0 1